KIỂM TRA CUỐI KÌ I, NĂM HỌC 2014-2015

Trường TH Vạn Phước 2 Lớp:…….

Môn: Toán - Lớp 4

Ngày kiểm tra: 29 /12 /2014

Thời gian làm bài: 40 phút *(không kể thời gian giao đề)*

Điểm:	Lời nhận xét:

Câu 1: Đặt tính rồi tính

a) 521897 + 59656 b) 941465 - 268957 c) 307 x 159 d) 8008 : 22

hoc360.net

Câu 2: Khoanh vào chữ đặt trước ý trả lời đúng.

a) Trung bình cộng của hai số là 36. Số lớn là 37 thì số bé là:

A. 34 **B. 35** **C. 53**

b) 7tấn 1kg =…….. kg

A. 7010 **B. 7001** **C. 7100**

c) 45dm^2 3 cm^2 = ……..cm^2

A. 5043 **B. 4530** **C. 4053** **D. 4503**

d) Trong các số sau số nào vừa chia hết cho 5, vừa chia hết cho 2?

A. 3750 **B. 4866** **C. 5974** **D. 1278**

Câu 3: Viết tiếp vào chỗ chấm cho thích hợp:

a) Tìm số tròn chục x biết: 41 < x < 75, x là: .....

b) 5giờ 36 phút = ... Phút

c) Hai số có tổng là 45 hiệu là 9. Số lớn sẽ là .....

d) Giá trị của biểu thức: 679 x 85 + 679 x 15 là: .....

Câu 4:

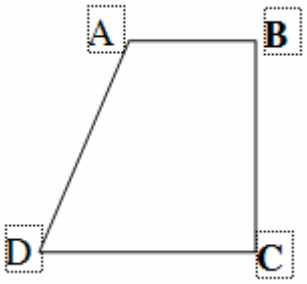

Cho hình tứ giác ABCD như hình vẽ.

a) Hình tứ giác ABCD có mấy góc tù? Mấy góc vuông?

b) Đoạn thẳng AB vuông góc với đoạn thẳng nào?

c) Hai đoạn thẳng nào song song với nhau?

Câu 5: Một mảnh vườn hình chữ nhật có nửa chu vi 90 m, chiều dài hơn chiều rộng 22 m. Tính diện tích mảnh vườn hình chữ nhật đó?

hoc360.net